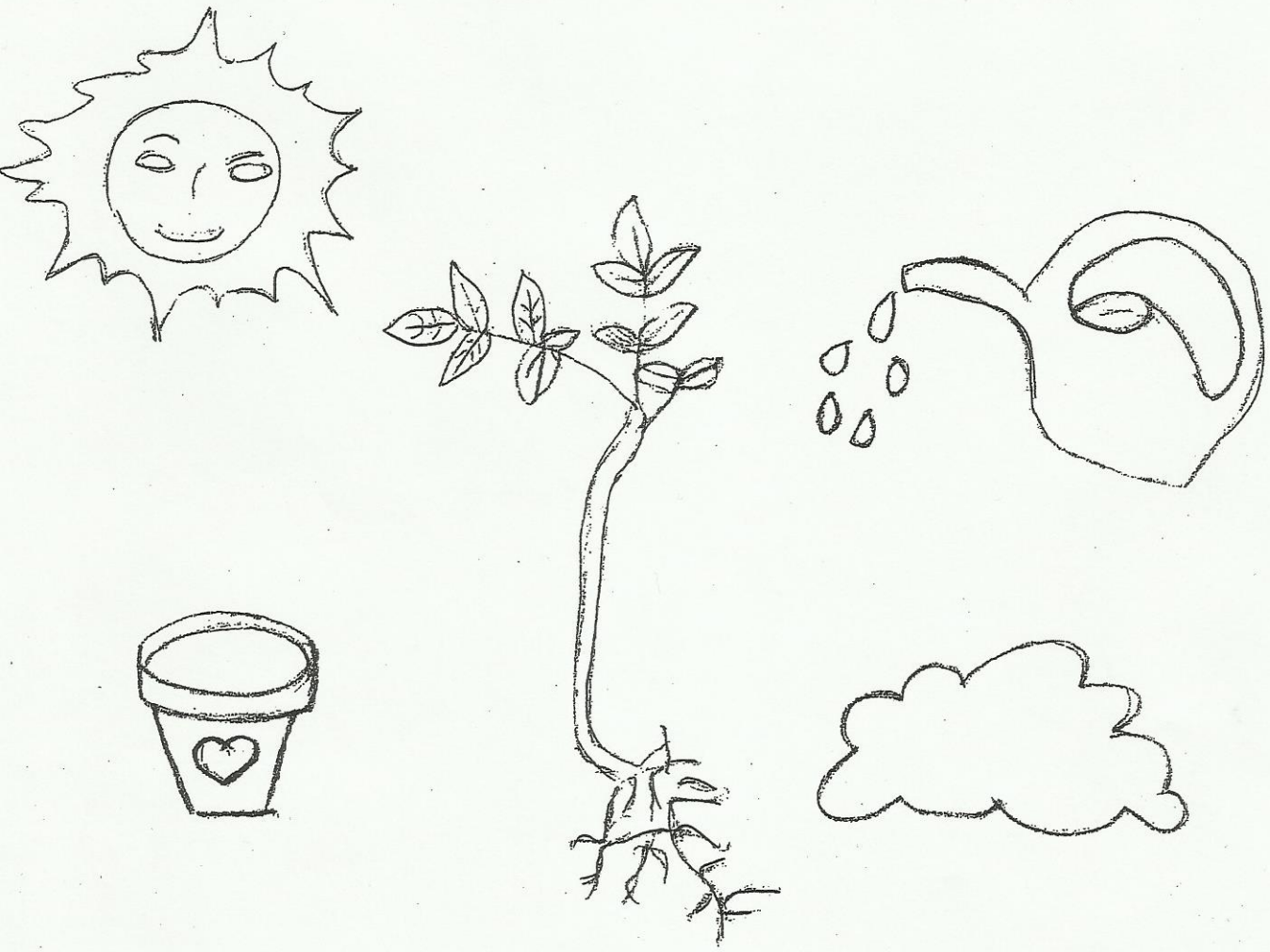

Co jest potrzebne roślinie do rozwoju? Połącz kreską roślinę z odpowiednimi elementami.

12.

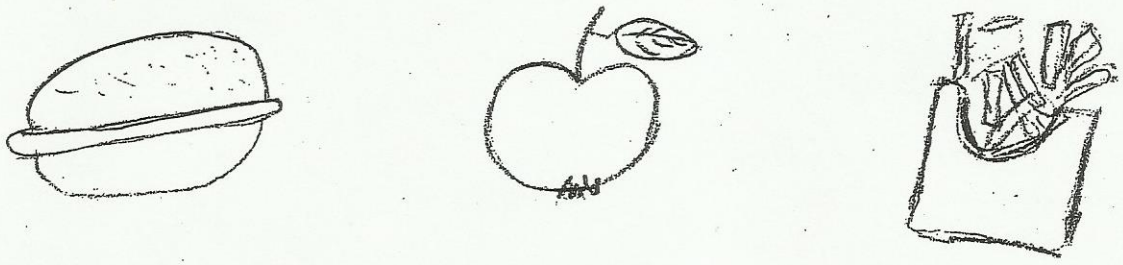

Który posiłek jest najzdrowszy? Otocz pętlą właściwy obrazek.